Date / /

L'euro (5)

Prénom

Connaître et utiliser l'euro

1 Ecris la somme présente dans chaque porte-monnaie:

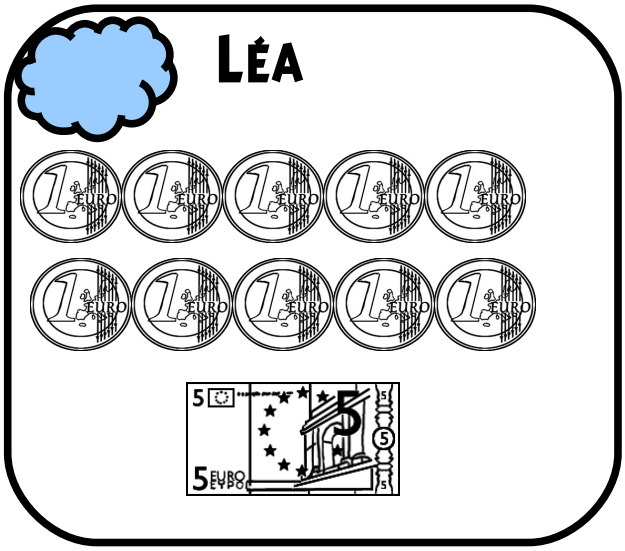

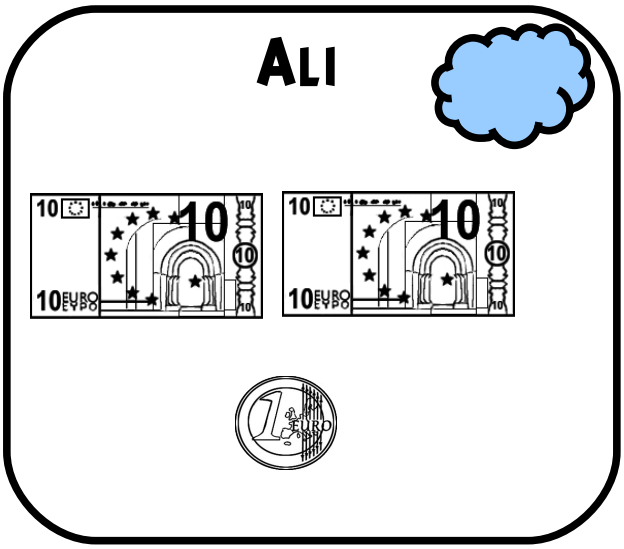

Qui a le plus d'argent? C'est _____ .

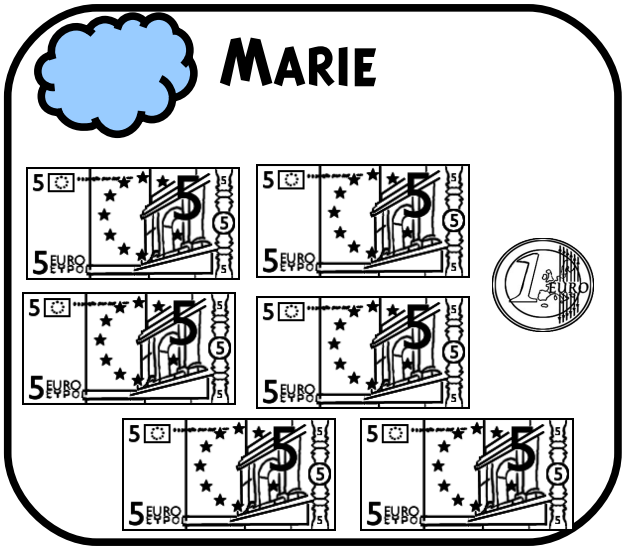

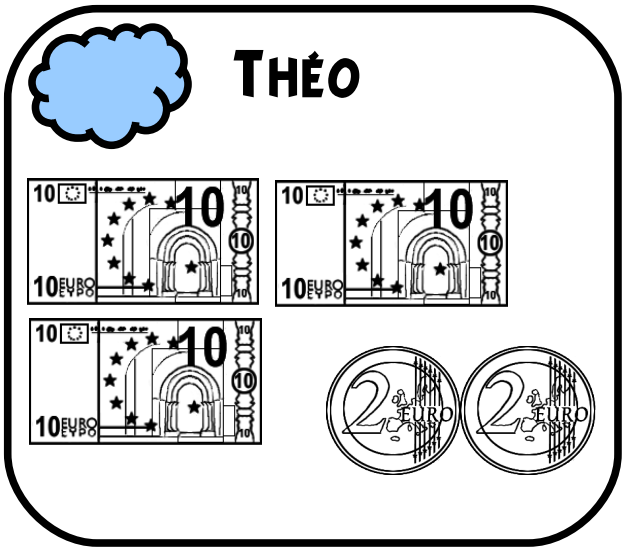

Qui a le plus d'argent? C'est _____ .

2

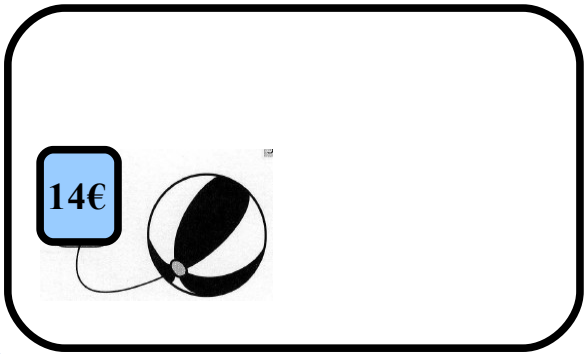

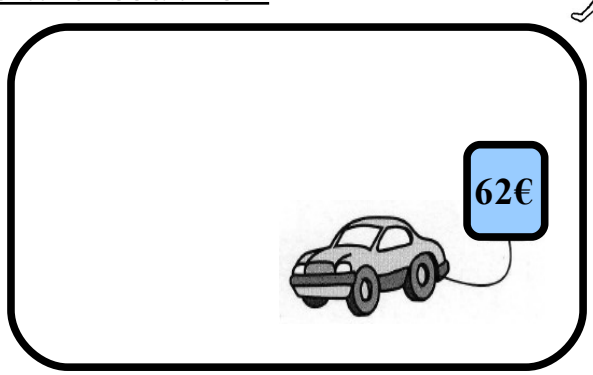

Dessine les billets et les pièces nécessaires: