Losange 1

Si la valeur de 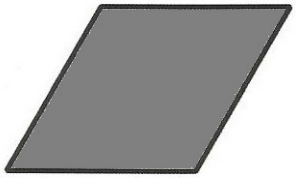 est une unité,

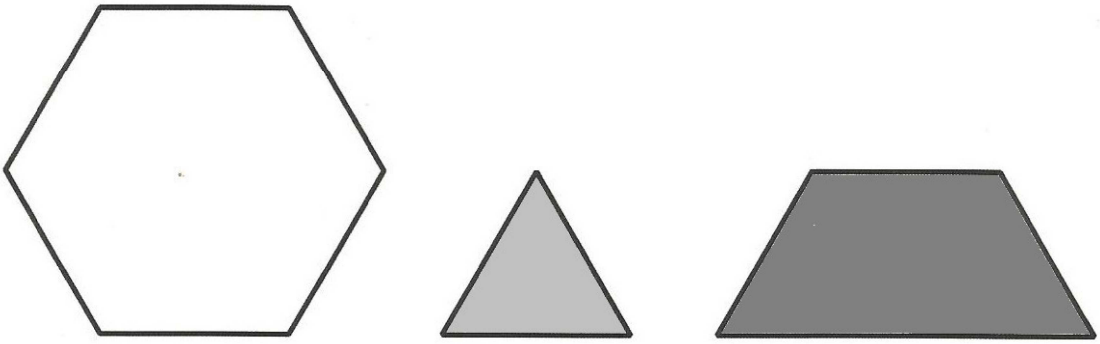

quelle est la valeur de chacune des formes suivantes ?

Trapèze 1

Si la valeur de 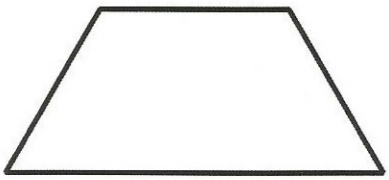 est une unité,

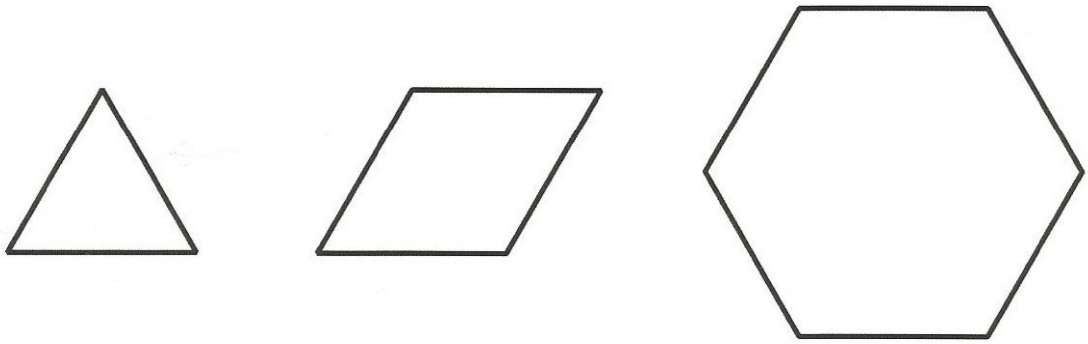

quelle est la valeur de chacune des formes suivantes ?

©Editions Celda : Département de Pierron Education. Tous droits réservés. - Je découvre : Les fractions - CM 2. 17 751. Imprimé en France. ISBN 978-2-84294-229-8