Question : que devient la graine de l'arbre que nous avons semée dans un pot de terre ? (l'élève de MS et les GS complète la partie visible c'est-à-dire la partie aérienne de la plante et écris la date/ tampon dateur, les GS peuvent mesurer la tige en utilisant une bande de papier de couleur, ils peuvent compter le nombre de feuille).

Date :	**La longueur de la tige** (colle la bandelette au bord de la colonne)	**Le nombre de feuilles**
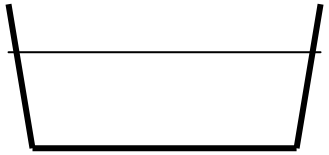		
Date : 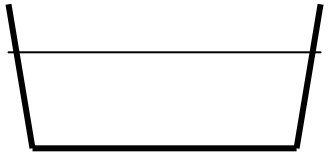		

Date : 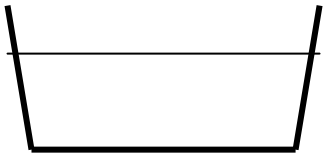	**La longueur de la tige**	**Le nombre de feuilles**
Date : 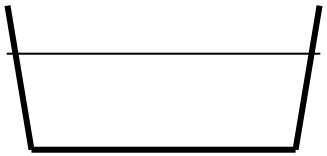		